المملكة المغربية
وزارة التربية الوطنية والتكوين المهني والتعليم العالي والبحث العلمي

المركز الوطني للتقويم والامتحانات والتوجيه

# الامتحان الوطني الموحد للبكالوريا

الدورة العادية 2018

-الموضوع-

NS 30

| | | | |
|---|---|---|---|
| المادة | الفيزياء والكيمياء | مدة الإنجاز | 4 |
| الشعبة أو المسلك | شعبة العلوم الرياضية : " أ " و " ب " | المعامل | 7 |

*يسمح باستعمال الآلة الحاسبة العلمية غير القابلة للبرمجة.*

يتضمن الموضوع أربعة تمارين : تمرينا في الكيمياء و ثلاثة تمارين في الفيزياء.

## الكيمياء (7 نقط):

- تفاعل الماء مع حمض و مع إستر،
- التحليل الكهربائي للماء.

## الفيزياء (13 نقطة):

### ❖ التمرين 1 : التحولات النووية (3,25 نقط)

- النشاط الإشعاعي $\alpha$ للراديوم،
- حركة الدقيقة $\alpha$ في مجال مغنطيسي منتظم.

### ❖ التمرين 2 : الكهرباء (5 نقط)

- إستجابة ثنائي القطب RC لرتبة توتر،
- إستجابة ثنائي القطب RL لرتبة توتر،
- المتذبذب RLC في النظام القسري.

### ❖ التمرين 3 : الميكانيك (4,75 نقط)

- حركة جسم صلب في الهواء و في سائل،
- حركة نواس مرن.

Moutamadris.ma

## الكيمياء(7 نقط):

الماء نوع كيميائي يتميز بدور أساسي في كيمياء المحاليل المائية. سندرس في هذا التمرين :

- محلولا مائيا لحمض،
- حلمأة إستر،
- التحليل الكهربائي للماء.

**1- دراسة محلول مائي لحمض HA :**

نحضر محلولا مائيا $S_A$ للحمض 2- مثيل بروبانويك، حجمه V و تركيزه المولي $C=10^{-2}\ mol.L^{-1}$. أعطى قياس pH المحلول $S_A$ القيمة $pH=3,44$. نرمز لهذا الحمض بالصيغة HA و لقاعدته المرافقة بـ $A^-$ .

0,25 **1-1-** اكتب المعادلة الكيميائية المنمذجة لتفاعل الحمض HA مع الماء.

0,75 **1-2-** أُحسب نسبة التقدم النهائي للتفاعل و استنتج النوع الكيميائي المهيمن للمزدوجة $HA_{(aq)}/A^-_{(aq)}$ .

0,75 **1-3-** أوجد تعبير $pK_A$ للمزدوجة $HA_{(aq)}/A^-_{(aq)}$ بدلالة كل من C و pH. تحقق أن $pK_A \approx 4,86$ .

**1-4-** نأخذ حجما $V_A=20\,mL$ من المحلول المائي $S_A$ و نضيف إليه تدريجيا حجما $V_B$ من محلول مائي $(S_B)$ لهيدروكسيد الصوديوم $Na^+_{(aq)}+HO^-_{(aq)}$ تركيزه المولي $C_B=C$ مع $V_B<20\,mL$ .

0,5 **1-4-1-** اكتب المعادلة الكيميائية المنمذجة للتفاعل الذي يحدث (نعتبر هذا التفاعل تاما).

0,5 **1-4-2-** أوجد قيمة الحجم $V_B$ من المحلول $(S_B)$ المضاف عندما يأخذ pH الخليط التفاعلي القيمة $pH=5,50$ .

**2- حلمأة إستر:**

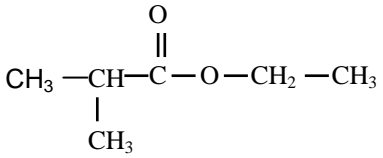

للإستر 2- مثيل بروبانوات الإثيل ، ذي الصيغة نصف المنشورة

نكهة الفراولة.

ينتج عن حلمأة هذا الإستر، الذي نرمز له ب E، حمض و كحول .

ننجز خليطين متساويي المولات من الإستر Eوالماء.حجم كل خليط هو $V_0$ .

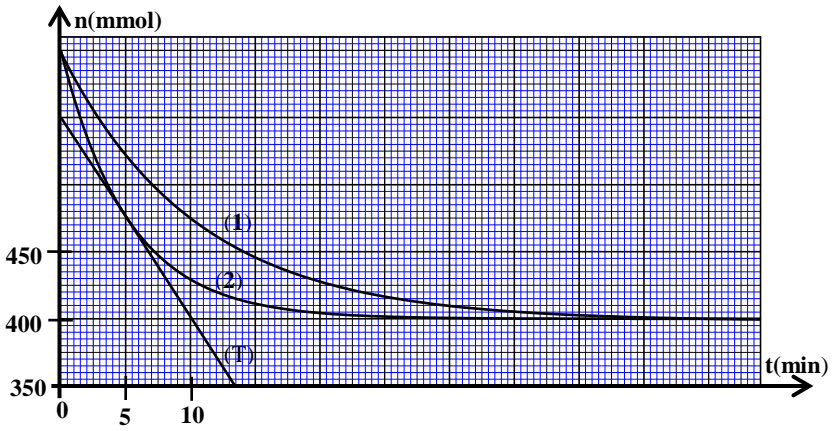

يمثل المنحنيان(1) و(2) في الشكل جانبه تطور كمية مادة الإستر E خلال الزمن عند نفس درجة الحرارة θ . تم الحصول على أحد هذين المنحنيين بإنجاز هذه الحلمأة دون إضافة حفاز.

0,5 **2-1-** اكتب ، باستعمال الصيغ نصف المنشورة، المعادلة المنمذجة للتفاعل الذي يحدث.

0,75 **2-2-** حدد مبيانيا زمن نصف التفاعل في حالة التحول الموافق للمنحنى (1).

0,5 **2-3-** تعرَّف، معللا جوابك، على المنحنى الموافق لتفاعل الحلمأة الذي أنجز بدون حفاز.

Moutamadris.ma

0,75 **2-4-** باستغلال المنحنى (2)، حدد بالوحدة $mol.L^{-1}.min^{-1}$ ، السرعة الحجمية للتفاعل عند اللحظة $t_1 = 5\,min$ . يمثل (T) المماس للمنحنى (2) في النقطة ذات الأفصول $t_1$ . نأخذ حجم الخليط التفاعلي $V_0 = 71\,mL$ .

**3- التحليل الكهربائي للماء:**

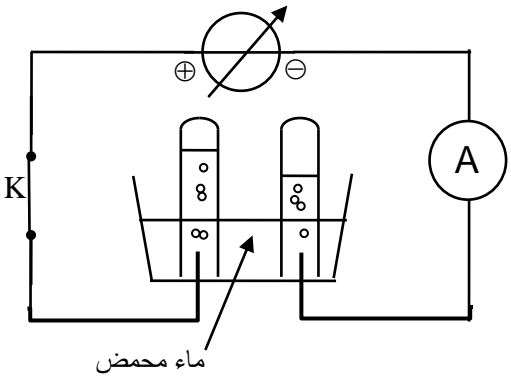

نسكب في محلل كهربائي حجما من الماء المحمض. و لتجميع الغاز الذي ينتج ، نضع فوق كل إلكترود من الغرافيت أنبوب اختبار مقلوبا و مملوءً بالماء، ثم ننجز التركيب الكهربائي الممثل في تبيانة الشكل جانبه. نغلق قاطع التيار K و نضبط الشدة I للتيار الكهربائي على القيمة $I = 0,2\,A$ . نأخذ هذه اللحظة أصلا للتواريخ $(t = 0)$.

**المعطيات:**

- المزدوجتان Ox/Red المتدخلتان في هذا التحليل الكهربائي هما:
$O_{2(g)} / H_2O_{(\ell)}$ و $H^+_{(aq)} / H_{2(g)}$ ؛

- الحجم المولي في ظروف التجربة: $V_m = 24\,L.mol^{-1}$ ؛

- $N_A = 6,02.10^{23}\,mol^{-1}$ ؛ $e = 1,6.10^{-19}\,C$ .

0,5 **3-1-** أعط، عدد الاقتراحات الصحيحة من بين الاقتراحات التالية:

أ- الإلكترود المرتبط بالقطب الموجب للمولد هو الأنود.
ب- التحول القسري تفاعل يتم في المنحى المعاكس للتحول التلقائي.
ج- خلال إشتغال المحلل الكهربائي، يحدث اختزال عند الأنود.
د- يخرج التيار الكهربائي من المحلل الكهربائي من الكاتود.

0,5 **3-2-** اكتب معادلة التفاعل الذي يحدث عند الأنود.

0,75 **3-3-** أوجد، عند لحظة t، تعبير حجم غاز ثنائي الأوكسيجين المتكون بدلالة I و $V_m$ و $N_A$ و e و t. أُحسب قيمته عند اللحظة $t = 8\,min$ .

## الفيزياء (13 نقط)

### التمرين 1 : التحولات النووية (3,25 نقط)

يهدف هذا التمرين إلى دراسة النشاط الإشعاعي $\alpha$ للراديوم و حركة دقيقة $\alpha$ في مجال مغنطيسي منتظم.

**1-** في سنة 1898 أعلن بيار و ماري كيري( Pierre et Marie Curie )عن إكتشاف عنصرين مشعين: البولونيوم والراديوم . يُعتبر تحول الراديوم $^{226}_{88}Ra$ إلى الرادون $^{222}_{86}Rn$ أحد الأمثلة المؤرخة للإشعاع النووي $\alpha$ . و قد أُختير، خلال تلك الفترة، الراديوم كمرجع لحساب نشاط عينة مشعة الذي تم التعبيرعنه بالكيري (Ci) قبل أن يتم إعتماد البيكريل (Bq) كوحدة ، حيث أن le Curie (1Ci)هو نشاط عينة من الراديوم 226 كتلتها غرام واحد (1g).

Moutamadris.ma

**معطيات :**

- الكتلة المولية للراديوم : $M = 226\,g.mol^{-1}$ ؛ ثابتة افوكادرو: $N_A = 6{,}02.10^{23}\,mol^{-1}$ ؛
- طاقة الربط لنواة الراديوم: $E_\ell(^{226}_{88}Ra) = 1{,}7311.10^3\,MeV$ ؛
- طاقة الربط لنواة الرادون: $E_\ell(^{222}_{86}Rn) = 1{,}7074.10^3\,MeV$ ؛
- طاقة الربط لنواة الهيليوم: $E_\ell(^{4}_{2}He) = 28{,}4\,MeV$ ؛
- ثابتة النشاط الإشعاعي للراديوم : $\lambda = 1{,}4.10^{-11}\,s^{-1}$ ؛ $1an = 365{,}25$ jours ؛

**1-1-** أعط تعريف طاقة الربط لنواة. 0,25

**1-2-** إختر الاقتراح الصحيح من بين الاقتراحات التالية : 0,5

أ- الراديوم و الرادون نظيران.

**ب-** تحتوي نواة الراديوم على 88 نوترون و 138 بروتون.

**ج-** بعد مرور المدة $3t_{1/2}$ ( $t_{1/2}$ عمر النصف لنويدة الراديوم) يتبقى 12,5% من نوى الراديوم البدئية.

**د-** العلاقة بين عمر النصف و ثابتة النشاط الإشعاعي هي: $t_{1/2} = \lambda.\ln 2$ .

**1-3-** بين أن $1Ci \approx 3{,}73.10^{10}\,Bq$. 0,5

**1-4-** حدد بالوحدة Bq، عند يونيو 2018، نشاط عينة من الراديوم كتلتها 1g علما أن نشاطها كان يساوي 1Ci عند يونيو 1898. 0,5

**1-5-** أُحسب بالوحدة MeV، الطاقة $|\Delta E|$ الناتجة عن تفتت نواة واحدة من الراديوم. 0,5

**2-**

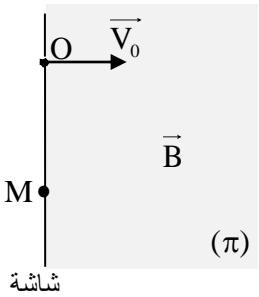

تصل الدقائق α المنبعثة إلى ثقب O بسرعة أفقية $\vec{V_0}$ حيث تلج منطقة يوجد بها مجال مغنطيسي $\vec{B}$ منتظم متعامد مع المستوى الرأسي (π) شدته $B = 1{,}5\,T$ فتنحرف لتصطدم بالشاشة في النقطة M (أُنظر الشكل جانبه).

نعتبر شدة وزن الدقيقة α، ذات الشحنة $q = +2e$، مهملة أمام شدة قوة لورنتز التي تخضع لها هذه الدقيقة.

**2-1-** بتطبيق القانون الثاني لنيوتن، حدد طبيعة حركة الدقيقة α في المنطقة التي يوجد فيها المجال المغنطيسي $\vec{B}$. 0,5

**2-2-** أوجد تعبير المسافة OM بدلالة كل من $m(\alpha)$ و e و B و $V_0$. أُحسب قيمتها. 0,5

**نعطي:** - كتلة الدقيقة α : $m(\alpha) = 6{,}6447.10^{-27}\,kg$ ؛

- $V_0 = 1{,}5.10^7\,m.s^{-1}$ ؛ $e = 1{,}6.10^{-19}\,C$.

## التمرين 2 : الكهرباء ( 5 نقط )

يهدف هذا التمرين إلى دراسة :

- إستجابة ثنائي القطب RC لرتبة توتر.
- إستجابة ثنائي القطب RL لرتبة توتر.
- رنين التيار الكهربائي في دارة RLC على التوالي.

### I- إستجابة ثنائي القطب RC لرتبة توتر.

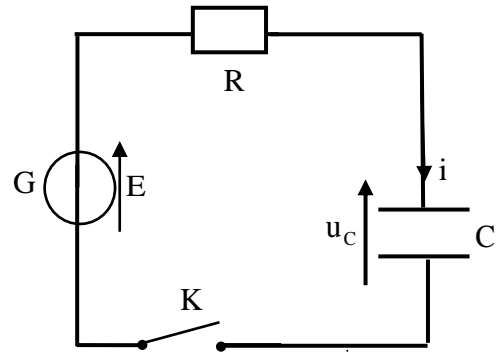

ننجز التركيب الممثل في تبيانة الشكل 1 و المكوَّن من:

- مولد للتوتر G قوته الكهرمحركة E؛
- موصل أومي مقاومته $R = 2\,k\Omega$ ؛
- مكثف سعته C غير مشحون بدئيا؛
- قاطع التيار K.

الشكل 1

Moutamadris.ma

نغلق القاطع K عند لحظة نختارها أصلا للتواريخ (t=0). يمثل $u_C$ التوتر بين مربطي المكثف.

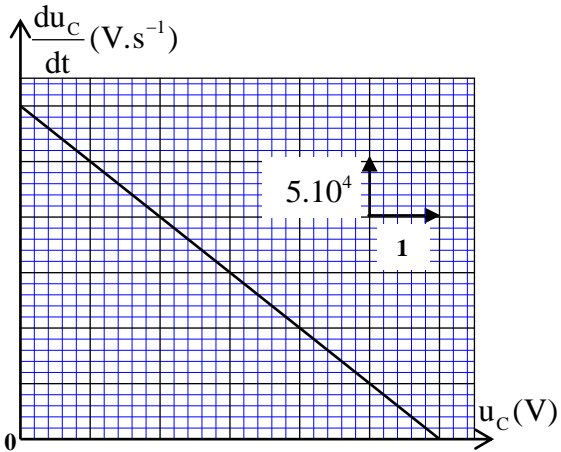

يمثل منحنى الشكل 2 تغيرات $\frac{du_C}{dt}$ بدلالة $u_C$.

الشكل 2

**1-** أثبت المعادلة التفاضلية التي يحققها $u_C$. 0,25

**2-** حدد قيمة E و تحقق أن $C=10nF$. 0,5

**3-** نعرِّف المردود الطاقي لعملية شحن مكثف ب : $\rho=\frac{E_e}{E_g}$ حيث 0,25

$E_e$ هي الطاقة التي يختزنها المكثف حتى يتحقق النظام الدائم و

$E_g=C.E^2$ هي الطاقة الممنوحة من طرف المولد. حدد قيمة ρ.

## II- إستجابة ثنائي القطب RL لرتبة توتر

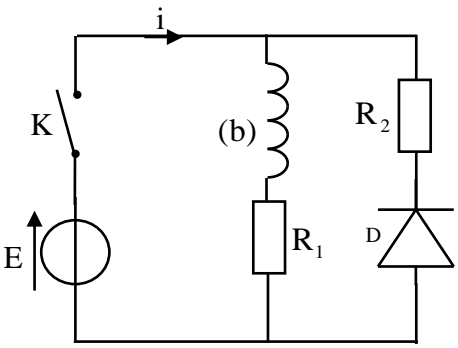

ننجز التركيب الممثل في الشكل 3 و المكوَّن من :

- مولد قوته الكهرمحركة $E=6V$ ؛
- موصلين أوميين مقاومتاهما على التوالي $R_1$ و $R_2=2k\Omega$ ؛
- وشيعة (b) معامل تحريضها L و مقاومتها $r=20\Omega$ ؛
- قاطع للتيار K ؛
- صمام ثنائي D مؤمثل له عتبة التوتر $u_S=0$.

الشكل 3

**1-**

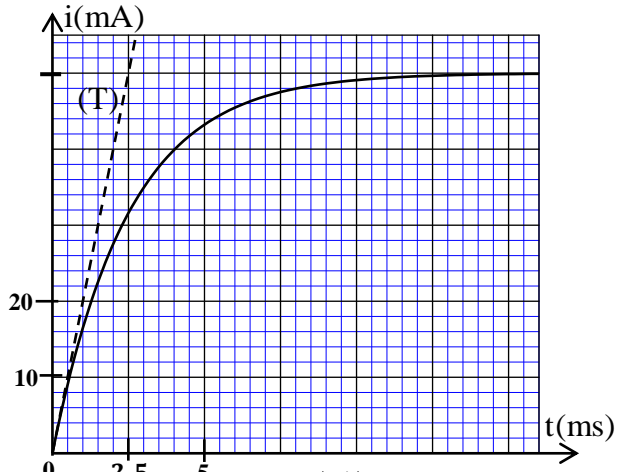

نغلق القاطع K عند لحظة نختارها أصلا للتواريخ (t=0). يمكِّن نظام معلوماتي ملائم من خط المنحنى الممثل لتطور الشدة i(t) للتيار في الدارة ( الشكل 4). يمثل المستقيم (T) المماس للمنحنى عند اللحظة t=0.

الشكل 4

**1-1-** أثبت المعادلة التفاضلية التي تحققها i(t). 0,25

**1-2-** حدد قيمة المقاومة $R_1$ و تحقق أن قيمة معامل تحريض الوشيعة هو $L=0,3H$. 0,5

**1-3-** أُحسب التوتر بين مربطي الوشيعة في النظام الدائم. 0,5

**2-** عندما يتحقق النظام الدائم، نفتح K. نأخذ لحظة فتح القاطع K أصلا جديدا للتواريخ (t=0).

**2-1-** ما هي قيمة شدة التيار مباشرة بعد فتح القاطع K ؟ علل جوابك. 0,5

Moutamadris.ma

0,75 **2-2-** حدد عند اللحظة t=0، اعتمادا على المعادلة التفاضلية التي تحققها الشدة i(t) للتيار، قيمة كل من $\frac{di(t)}{dt}$ والتوتر بين مربطي الوشيعة عند فتح الدارة.

0,25 **3-** علل دور فرع الدارة المكوَّن من الصمام الثنائي و الموصل الأومي ذي المقاومة $R_2$ في الدارة لحظة فتح قاطع التيار K .

**III- المتذبذب RLC في النظام القسري**

ننجز الدارة RLC المكوَّنة من العناصر التالية مركبة على التوالي :

- مولد يزود الدارة بتوتر متناوب جيبي u(t)، توتره الفعال ثابت و تردده قابل للضبط؛
- موصل أومي مقاومته $R_3 = 1980\Omega$ ؛
- الوشيعة (b) السابقة؛
- مكثف سعته $C_1$ .

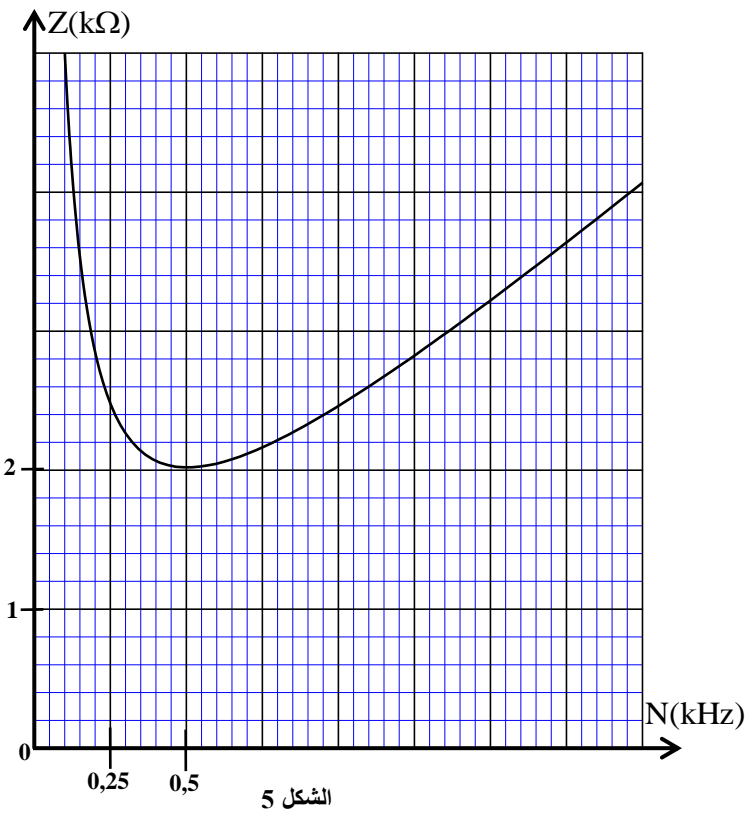

مكَّنت الدراسة التجريبية من خط المنحنى الممثل لتغيرات الممانعة Z لثنائي القطب RLC بدلالة التردد N (الشكل 5).

الشكل 5

نأخذ : $\sqrt{2} = 1,4$ و $\pi^2 = 10$ .

0,25 **1-** حدد قيمة التردد عند الرنين.

0,5 **2-** أُحسب السعة $C_1$ للمكثف.

0,5 **3-** نرمز بـ $I_0$ إلى القيمة القصوى للشدة الفعالة I للتيار في الدارة.

أوجد العلاقة بين الممانعة Z للدارة و $R_3$ و r عندما تكون $I = \frac{I_0}{\sqrt{2}}$ .

اِستنتج مبيانيا عرض المنطقة الممررة ذات -3dB.

**<u>التمرين 3: ميكانيك ( 4,75 نقط)</u>**

**الجزءان I و II مستقلان**

**الجزء I: دراسة حركة جسم في الهواء و في سائل**

تتوفر مجموعة من المسابح على منصات يستعملها السباحون لإنجاز حركات غطس في الماء.

سندرس في هذا الجزء حركة سباح في الهواء ثم في الماء. ننمذج السباح بجسم صلب (S) كتلته m و مركز قصوره G.

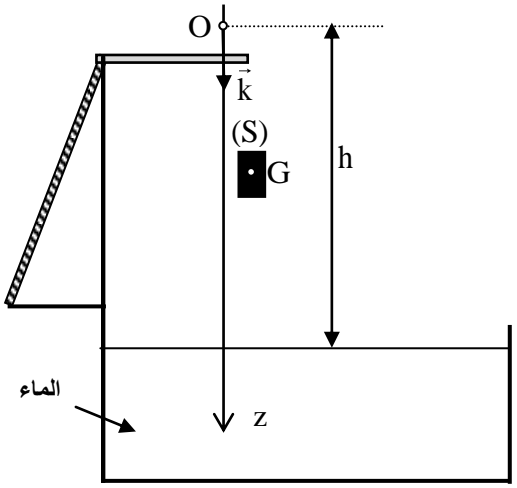

ندرس حركة G في معلم $R(O,\vec{k})$ مرتبط بمرجع أرضي نعتبره غاليليا ( الشكل 1).

**معطيات** : $m = 80kg$ ؛ شدة الثقالة : $g = 10m.s^{-2}$ ؛ نأخذ: $\sqrt{2} = 1,4$ .

Moutamadris.ma

**1- دراسة حركة مركز القصور G في الهواء**

يسقط السباح بدون سرعة بدئية من أعلى منصة الغطس، عند لحظة $t_0$ نختارها أصلا للتواريخ $(t_0 = 0)$.

نعتبر أن السباح ينجز حركة سقوط حر في الهواء، و أن مركز القصور G ينطبق مع النقطة O أصل المعلم $R(O,\vec{k})$ $(z_G = 0)$ عند اللحظة $t_0$. عند هذه اللحظة، يتواجد G على ارتفاع $h = 10m$ بالنسبة لسطح الماء( الشكل 1).

الشكل 1

0,25 **1-1-** أثبت المعادلة التفاضلية التي تحققها السرعة $v_z$ لمركز القصور G.

0,5 **1-2-** حدد مدة السقوط $t_c$ لمركز القصور G في الهواء ثم إستنتج سرعته $v_e$ عند وصوله إلى سطح الماء.

**2- دراسة الحركة الرأسية لمركز القصور G في الماء**

يصل السباح إلى سطح الماء بالسرعة $\vec{v_e}$ ذات الاتجاه الرأسي. و بعد ولوجه الماء، يواصل حركته وفق مسار رأسي، حيث يكون خاضعا إلى تأثير:

- وزنه $\vec{P}$ ،
- قوة الاحتكاك المائع : $\vec{f} = -\lambda.\vec{v}$ حيث $\lambda$ هو معامل الاحتكاك المائع مع $\lambda = 250\,kg.s^{-1}$ و $\vec{v}$ هي متجهة سرعة G عند لحظة t ،
- دافعة أرخميدس: $\vec{F} = -\frac{m}{d}.\vec{g}$ حيث g هي شدة الثقالة و $d = 0,9$ هي كثافة جسم السباح.

نعتبر لحظة ولوج السباح الماء أصلا جديدا للتواريخ (t=0) .

0,5 **2-1-** أثبت المعادلة التفاضلية التي تحققها السرعة $v_z$ ل G. نضع : $\tau = \frac{m}{\lambda}$.

0,5 **2-2-** إستنتج تعبير السرعة الحدية $v_{\ell z}$ بدلالة كل من $\tau$ و g و d. أحسب قيمتها.

0,5 **2-3-** حل المعادلة التفاضلية هو : $v_z(t) = A + Be^{-\frac{t}{\tau}}$ حيث A و B ثابتتان. أوجد تعبير A بدلالة $v_{\ell z}$ و تعبير B بدلالة $v_{\ell z}$ و $v_e$.

0,25 **2-4-** حدد اللحظة $t_r$ التي يتغير عندها منحى حركة السباح ( السباح لا يصل إلى قاع المسبح).

**الجزء II : دراسة حركة نواس مرن.**

يتكون النواس المرن الذي سندرسه في هذا الجزء من جسم صلب(S) كتلته m و مركز قصوره G ، مثبت بطرف نابض طوله الأصلي $\ell_0$ و لفاته غير متصلة و كتلته مهملة و صلابته K. الطرف الآخر للنابض مثبت بحامل ثابت في النقطة P .

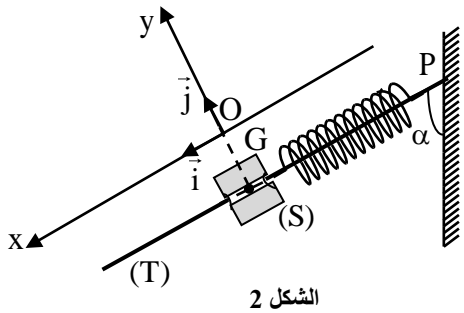

ينزلق الجسم (S) بدون احتكاك على ساق (T) مثبتة في النقطة P و مائلة بزاوية $\alpha$ بالنسبة للخط الرأسي( الشكل 2).

Moutamadris.ma

ندرس حركة مركز القصور G في معلم متعامد و ممنظم $R(O,\vec{i},\vec{j})$ مرتبط بمرجع أرضي نعتبره غاليليا.

نمعلم موضع G عند لحظة t بالأفصول x على المحور $(O,\vec{i})$.

الشكل 2

عند التوازن، ينطبق G مع الأصل O للمعلم $(x_G=0)$ ( الشكل 2).

نأخذ $\pi^2=10$.

0,25 **1-** عبر عن الطول $\ell_e$ للنابض عند التوازن بدلالة $\ell_0$ و m و K و α و g شدة الثقالة.

**2-** نزيح (S) عن موضع توازنه بمسافة $x_m$ ، في المنحى الموجب، و نحرره عند اللحظة t=0 بدون سرعة بدئية.

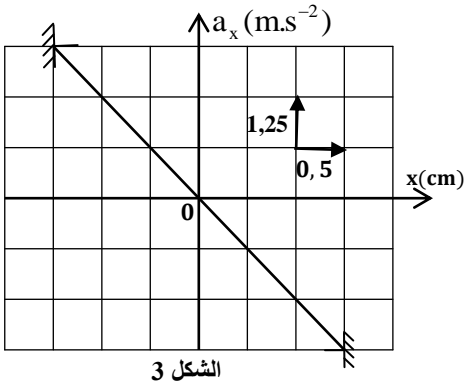

يمثل منحنى الشكل 3 تغير التسارع $a_x$ لمركز القصور G بدلالة الأفصول x حيث $-x_m \le x \le x_m$.

الشكل 3

0,5 **2-1-** أثبت، بتطبيق القانون الثاني لنيوتن، المعادلة التفاضلية التي يحققها الأفصول x(t).

0,5 **2-2-** يُكتب حل المعادلة التفاضلية على الشكل: $x(t)=x_m\cos\left(\frac{2\pi}{T_0}t+\varphi\right)$.

أوجد التعبير العددي لـ x(t) .

**3-**

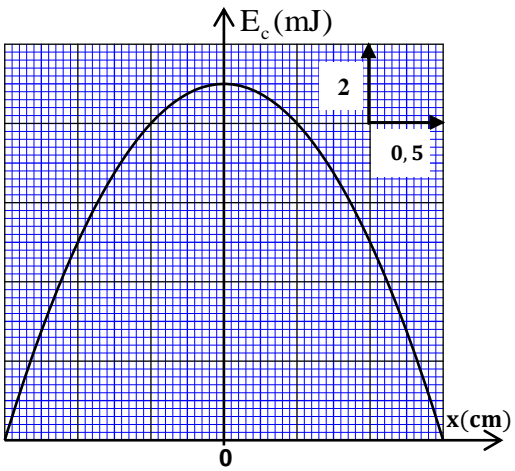

نختار المستوى الأفقي، الذي تنتمي إليه النقطة G عند التوازن، مرجعا لطاقة الوضع الثقالية $(E_{pp}(O)=0)$ و الحالة التي يكون فيها النابض مطالا عند التوازن مرجعا لطاقة الوضع المرنة $(E_{pe}(O)=0)$.

الشكل 4

0,5 **3-1-** أوجد، عند لحظة t، تعبير طاقة الوضع $E_p=E_{pp}+E_{pe}$ للمتذبذب بدلالة x و K.

0,5 **3-2-** يُمثل منحنى الشكل 4 تغيرات الطاقة الحركية للمتذبذب بدلالة الأفصول x. حدد، اِعتمادا على انحفاظ الطاقة الميكانيكية، قيمة الصلابة K للنابض . استنتج قيمة الكتلة m.

Moutamadris.ma

# تصحيح الامتحان الوطني للباكالوريا الدورة العادية 2018

## شعبة العلوم الرياضية

## الكيمياء

### 1-دراسة محلول مائي لحمض HA

**1-1**-كتابة معادلة تفاعل الحمض **HA** مع الماء:

$$HA_{(aq} + H_2O_{(l} \rightleftarrows A^-_{(aq)} + H_3O^+_{(aq)}$$

**1-2**-حساب نسبة التقدم النهائي **τ** للتفاعل:

لدينا: $\tau = \frac{x_{éq}}{x_{max}}$

الجدول الوصفي:

| معادلة التفاعل | | $HA_{(aq}$ + | $H_2O_{(l}$ ⇄ | $A^-_{(aq)}$ + | $H_3O^+_{(aq)}$ |
|---|---|---|---|---|---|
| حالة المجموعة | التقدم | كميات المادة ب $(mol)$ | | | |
| الحالة البدئية | $x = 0$ | $C.V$ | وفير | 0 | 0 |
| خلال التحول | $x$ | $C.V - x$ | وفير | $x$ | $x$ |
| الحالة النهائية | $x_{éq}$ | $C.V - x_{éq}$ | وفير | $x_{éq}$ | $x_{éq}$ |

حسب الجدول الوصفي لدينا:

$$n_f(H_3O^+) = x_{éq} \Longrightarrow [H_3O^+]_f = \frac{x_{éq}}{V} \Longrightarrow x_{éq} = [H_3O^+]_f.V = 10^{-pH}.V$$

المتفاعل المحد هو الحمض (لأن الماء مستعمل بوفرة):

$$C.V - x_{max} = 0 \Longrightarrow x_{max} = C.V$$

$$\tau = \frac{[H_3O^+]_f.V}{C.V} \Longrightarrow \tau = \frac{10^{-pH}}{C}$$

ت.ع: $\tau = \frac{10^{-3,44}}{10^{-2}} = 3,63.10^{-2} \Longrightarrow \tau \approx 3,6\%$

استنتاج النوع المهيمن:

لدينا : $[H_3O^+]_f = [A^-]_f = \frac{x_{éq}}{V}$

و $[AH]_f = \frac{C.V - x_{éq}}{V} = C - \frac{x_{éq}}{V} = C - [A^-]_f$ أي: $C = [AH]_f - [A^-]_f$

$$\frac{[A^-]_f}{[AH]_f} = \frac{[H_3O^+]_f}{C - [H_3O^+]_f} = \frac{1}{\frac{C}{[H_3O^+]_f} - 1} = \frac{1}{\frac{1}{\frac{[H_3O^+]_f}{C}} - 1} = \frac{1}{\frac{1}{\tau} - 1} = \frac{\tau}{1 - \tau}$$

ت.ع: $\frac{[A^-]_f}{[AH]_f} = \frac{3,63.10^{-2}}{1 - 3,63.10^{-2}} = 0,038 \Longrightarrow \frac{[A^-]_f}{[AH]_f} < 1$

وبالتالي النوع المهيمن هو الحمض HA.

**1-3**-تعبير $pK_A$ بدلالة **C** و **pH**:

لدينا: $Q_{r,éq} = \frac{[H_3O^+]_f.[A^-]_f}{[AH]_f} = \frac{[H_3O^+]^2_{éq}}{C - [H_3O^+]_f} = \frac{10^{-2pH}}{C - 10^{-pH}}$



Moutamadris.ma

$$\begin{cases} Q_{r,éq} = K_A \\ pK_A = -\log K_A \end{cases} \Longrightarrow pK_A = -\log Q_{r,éq} = -\log \frac{10^{-2pH}}{C - 10^{-pH}}$$

$$pK_A = -\log 10^{-2pH} + \log(C - 10^{-pH})$$

$$pK_A = 2pH + \log(C - 10^{-pH})$$

ت.ع:

$$pK_A = 2 \times 3{,}44 + \log(10^{-2} - 10^{-3{,}44}) \Longrightarrow pK_A \approx 4{,}86$$

**1-4-1**-معادلة التفاعل بين **HA** و $\mathbf{HO^-}$:

$$HA_{(aq)} + HO^-_{(aq)} \longrightarrow A^-_{(aq)} + H_2O_{(l)}$$

**1-4-2** - قيمة الحجم $\mathbf{V_B}$ عندما يكون $\mathbf{pH = 5,50}$:

الجدول الوصفي:

| معادلة التفاعل | | $HA_{(aq)} + H_2O_{(l} \rightleftarrows A^-_{(aq)} + H_3O^+_{(aq)}$ | | | |
|---|---|---|---|---|---|
| حالة المجموعة | التقدم | كميات المادة ب $(mol)$ | | | |
| الحالة البدئية | $x = 0$ | $C.V$ | وفير | 0 | 0 |
| خلال التحول | $x$ | $C.V - x$ | وفير | $x$ | $x$ |
| الحالة النهائية | $x_{éq}$ | $C.V - x_{éq}$ | وفير | $x_{éq}$ | $x_{éq}$ |

لدينا حسب الجدول الوصفي:

$$[AH]_f = \frac{C.V_A - x_f}{V_A + V_B} \quad و \quad [A^-]_f = \frac{x_f}{V_A + V_B}$$

لدينا العلاقة: $pH = pK_A + \log \frac{[A^-]_f}{[HA]_f}$ أي: $pH = pK_A + \log \frac{\frac{x_f}{V_A+V_B}}{\frac{C.V_A - x_f}{V_A+V_B}}$

$$pH = pK_A + \log \frac{x_f}{C.V_A - x_f}$$

لدينا: $V_B < V_A = 20\ mL$ قبل التكافؤ يكون المتفاعل المحد هو المعاير $(HO^-)$ .

تحديد التقدم الأقصى:

$$C.V_B - x_{max} = 0 \text{ أي: } x_{max} = C.V_B$$

$$pH = pK_A + \log \frac{x_{max}}{C.V_A - x_{max}} = pK_A + \log \frac{C.V_B}{C.V_A - C.V_B}$$

$$pH = pK_A + \log \frac{V_B}{V_A - V_B} = pK_A - \log \frac{V_A - V_B}{V_B} = pK_A - \log(\frac{V_A}{V_B} - 1)$$

$$\log\left(\frac{V_A}{V_B} - 1\right) = pK_A - pH \Longrightarrow \frac{V_A}{V_B} - 1 = 10^{pK_A - pH} \Longrightarrow \frac{V_A}{V_B} = 1 + 10^{pK_A - pH}$$

$$V_B = \frac{V_A}{1 + 10^{pK_A - pH}}$$

ت.ع:

$$V_B = \frac{20}{1 + 10^{4{,}86 - 5{,}50}} = 16{,}27\ mL \Longrightarrow V_B \approx 16{,}3\ Ml$$



Moutamadris.ma

## 2-حلمأة إستر

### 2-1-

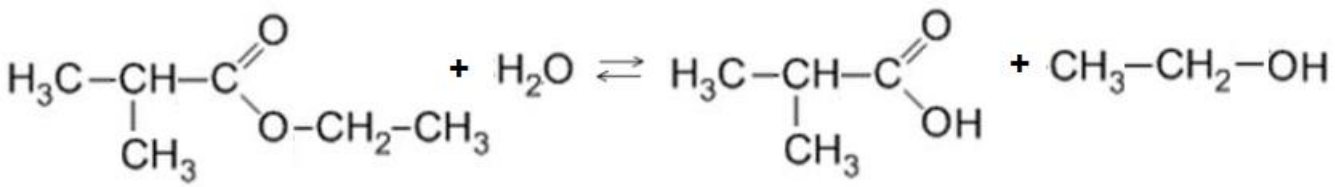

معادلة التفاعل، باستعمال الصيغ نصف المنشورة:

### 2-2-التحديد المبياني لزمن نصف التفاعل $t_{1/2}$:

حسب تعريف زمن نصف التفاعل لدينا عند اللحظة $t = t_{1/2}$ يأخذ تقدم التفاعل نصف قيمته النهائية أي:

$$x(t_{1/2}) = \frac{x_f}{2}$$

حسب الجدول الوصفي:

| معادلة التفاعل | | $ester + eau \rightleftarrows acide + alcool$ | | | |
|---|---|---|---|---|---|
| حالة المجموعة | التقدم | كميات المادة ب $(mol)$ | | | |
| الحالة البدئية | $x = 0$ | $n_0$ | $n_0$ | $0$ | $0$ |
| الحالة النهائية | $x_f$ | $n_0 - x_f$ | $n_0 - x_f$ | $x_f$ | $x_f$ |

كمية مادة الاستر المتبقية في الحالة النهائية هي: $n_f(ester) = n_0 - x_f$

أي: $x_f = n_0 - n_f(ester)$

باستعمال المبيان: $n_0 = 600\ mmol$ و $n_f(ester) = 400\ mmol$

وبالتالي: $x_f = 600 - 400 = 200\ mmol$ ومنه: $x(t_{1/2}) = \frac{x_f}{2} = 100\ mmol$

$$n_{t_{1/2}}(ester) = n_0 - x(t_{1/2}) = 600 - 100 = 500\ mmol$$

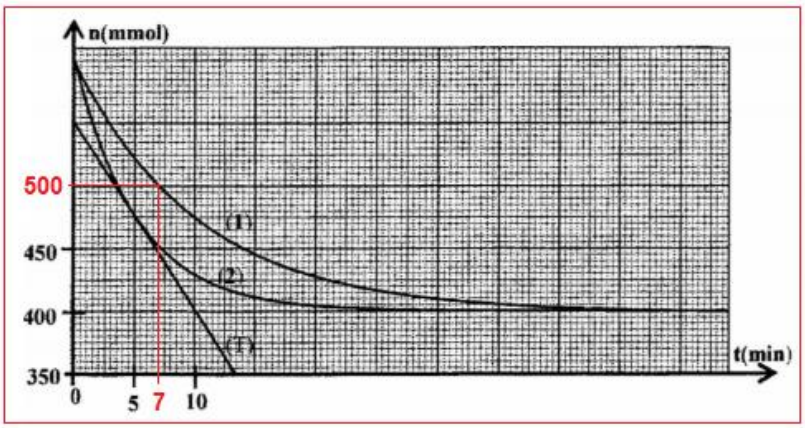

بالإسقاط على المنحنى 1 (أنظر الشكل اسفله) نحدد قيمة زمن نصف التفاعل فنجد: $t_{1/2} = 7\ min$

### 2-3-التعرف على المنحنى الموافق لتفاعل الحلمأة المنجز بدون استعمال حفاز:

نعلم أن الحفاز يؤدي إلى تسريع التفاعل، بالنسبة للمنحنى (1) مدة التفاعل تقارب $\Delta t = 40\ min$

بينما تمثل هذه المدة بالنسبة للمنحنى (2) $\Delta t' = 25\ min$ .

نستنتج المنحنى (1) يوافق التفاعل المنجز بدون استعمال حفاز.

2-4-

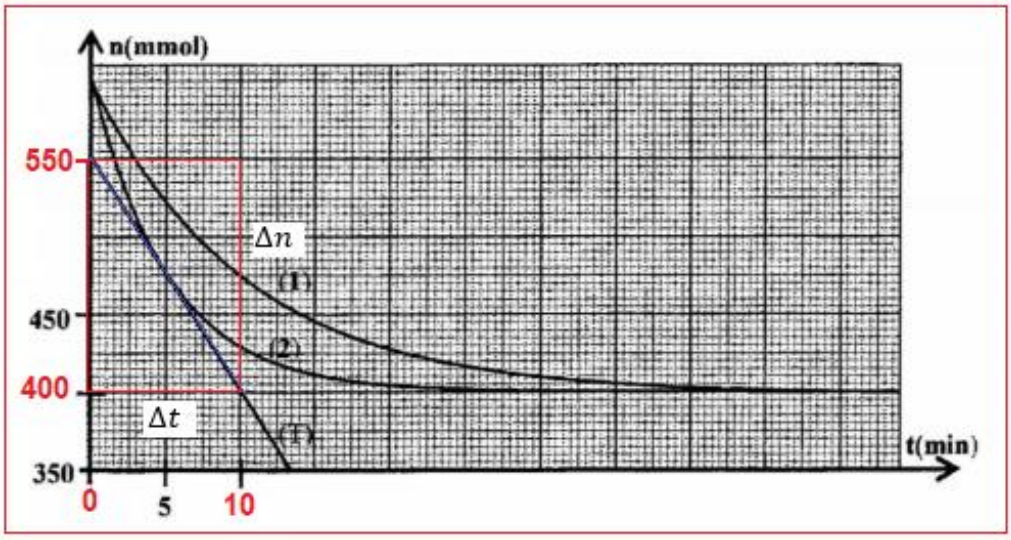

تحديد السرعة الحجمية للتفاعل عند اللحظة $t_1 = 5\ min$:

حسب تعريف السرعة الحجمية:

$$v(t) = \frac{1}{V_0} \cdot \frac{dx}{dt}$$



Moutamadris.ma

لنعبر عن سرعة التفاعل بدلالة n كمية مادة الأستر المتبقي، حسب الجدول الوصفي: $n = n_0 - x$

$$x = n_0 - n(E) \Longrightarrow \frac{dx}{dt} = 0 - \frac{dn}{dt}$$

$$v\,(t) = -\frac{1}{V_0}.\frac{dn}{dt}$$

عند اللحظة $t_1$ نكتب:

$$v\,(t_1) = -\frac{1}{V_0}.\left(\frac{\Delta n}{\Delta t}\right)_{t_1}$$

$$v\,(t_1) = -\frac{1}{71.10^{-3}L} \times \left[\frac{(550-400)\times 10^{-3}mol}{0-10\ min}\right] \Longrightarrow v\,(t_1) \approx 0{,}21\ mol.L^{-1}.min^{-1}$$

## 3-التحليل الكهربائي للماء

### 3-1-عدد الاقتراحات الصحيحة هي 3 (أ-ب-د)

أ-الالكترود المرتبط بالقطب الموجب للمولد هو الأنود. صحيح

ب-التحول القسري تفاعل يتم في المنحى المعاكس للتحول التلقائي. صحيح

ج-خلال اشتغال المحلل الكهربائي، يحدث اختزال عند الأنود. خطأ

د-يخرج التيار الكهربائي من المحلل الكهربائي من الكاتود. صحيح

### 3-2-كتابة معادلة التفاعل الذي يحدث عند الأنود:

بجوار هذا الإلكترود تحدث أكسدة لجزيئة الماء فيتكون غاز $O_2$ ، حسب المعادلة:

$$2H_2O_{(l)} \rightleftarrows O_{2\,(g)} + 4H^+_{(aq)} + 4e^-$$

### 3-3-تعبير حجم غاز $O_2$ بدلالة I و $V_m$ و $N_A$ و e و t:

الجدول الوصفي:

| معادلة التفاعل | | $2H_2O_{(l)} \rightleftarrows O_{2\,(g)} + 4H^+_{(aq)} + 4e^-$ | | | | كمية مادة الالكترونات المنتقلة |
|---|---|---|---|---|---|---|
| حالة المجموعة | التقدم | كميات المادة ب $(mol)$ | | | | |
| البدئية | 0 | بوفرة | 0 | بوفرة | ---- | $n(e^-) = 0$ |
| عند اللحظة $t$ | $x$ | بوفرة | $x$ | بوفرة | ---- | $n(e^-) = 4x$ |

حسب الجدول الوصفي لدينا: $n(e^-) = 4x$ و $n(O_2) = x$


Moutamadris.ma

نعلم ان: $\begin{cases} Q = n(e^-).F \\ Q = I.t \end{cases} \Rightarrow n(e^-).F = I.t \Longrightarrow 4x.F = I.t \Longrightarrow x = \frac{I.t}{4F}$

كما ان: $n(O_2) = \frac{V(O_2)}{V_m} = x$ أي: $V(O_2) = V_m.x = \frac{I.t.V_m}{4F}$

يمثل الفارادي القيمة المطلقة لشحنة مول واحد من الإلكترونات نكتب: $F = |N_A.(-e)| = N_A.e$

نستنتج العلاقة:

$$V(O_2) = \frac{I.t.V_m}{4N_A.e}$$

ت.ع: $V(O_2) = \frac{0,2\times8\times60\times24}{4\times6,02.10^{-23}\times1,6.10^{-19}} = 5,98.10^{-3}\ L \approx 6.10^{-3}\ L$

$$V(O_2) \approx 6\ mL$$

# الفيزياء

## التمرين 1: التحولات النووية

### 1-النشاط الإشعاعي α للراديوم

**1-1**-تعريف طاقة الربط لنواة:

هي الطاقة التي يجب إعطاؤها لنواة في حالة سكون لفصل نوياتها وتبقى في سكون.

**1-2**-اختيار الاقتراح الصحيح:

الاقتراح الصحيح هو ج.

أ-الراديوم والرادون نظيران. خطأ (ليس لهما نفس عدد البروتونات)

ب-تحتوي نواة الراديوم على 88 نوترون و 138 بروتون. خطأ (تحتوي نواة الراديوم على 138 نوترون و 88 بروتون).

ج-بعد مرور المدة $3t_{1/2}$ يتبقى 12,5 % من نوى الراديوم البدئية. صحيح

$\frac{N(3t_{1/2})}{N_0} = e^{-\frac{3t_{1/2}}{t_{1/2}}.\ln2} = e^{\ln2^{-3}} = \frac{1}{2^3} = 0,125 = 12,5\%$ إذن: $N(3t_{1/2}) = 12,5\%\ N_0$

د-العلاقة بين عمر النصف $t_{1/2}$ و ثابتة النشاط الاشعاعي هي: $t_{1/2} = \lambda.\ln2$. خطأ

**1-3**-إثبات $1Ci \approx 3,73.10^{10}\ Bq$

لنحدد نشاط عينة من الراديوم 226 كتلتها غرام واحد:

$$\begin{cases} a = \lambda.N \\ N = \frac{m}{M}.N_A \end{cases} \Longrightarrow a = \frac{\lambda.m.N_A}{M}$$

ت.ع: $a = \frac{1,4.10^{-11}\times1\times6,02.10^{23}}{226} \Longrightarrow a = 3,73.10^{10}\ Bq$

**1-4**-تحديد نشاط عينة من الراديوم كتلتها **1g** عند يونيو **2018**:

$$a = a_0e^{-\lambda.t}$$

ت.ع:

$$a = 3,73.10^{10} \times e^{-1,4.10^{-11}\times(218-1898)\times365,25\times24\times3600} = 3,537.10^{10}Bq$$

$$a \approx 3,54.10^{10}\ Bq$$



Moutamadris.ma

**1-5**-حساب الطاقة الناتجة عن تفتت نواة واحدة من الراديوم:

معادلة التفتت تكتب:

$$^{226}_{88}Ra \longrightarrow ^{222}_{86}Rn + ^{4}_{2}He$$

تعبير الطاقة الناتجة: $|\Delta E| = |E_l(^{226}_{88}Ra) - E_l(^{222}_{86}Rn) - ^{4}_{2}He|$

ت.ع: $|\Delta E| = |1{,}7311.10^3 - 1{,}7074.10^3 - 28{,}4| = |-4{,}7MeV|$

$$|\Delta E| = 4{,}7\ MeV$$

## 2-حركة الدقيقة α في مجال مغنطيسي منتظم

**2-1**

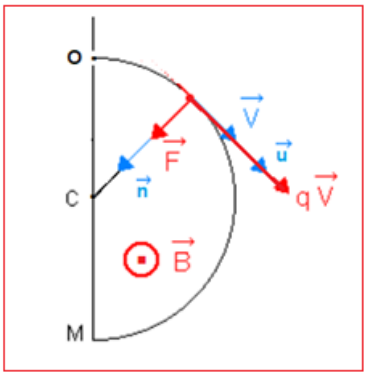

-طبيعة حركة الدقيقة α:

المجموعة المدروسة: {الدقيقة α}

جرد القوى: تخضع الدقيقة بعد إهمال وزنها إلى قوة لورنتز: $\vec{F}$ حيث: $\vec{F} = q\vec{V} \wedge \vec{B}$

تطبيق القانون الثاني لنيوتن: $\vec{F} = m.\vec{a}$

أي: $m.\vec{a} = q\vec{V} \wedge \vec{B}$ مع: $q = +2e$

$$\vec{a} = \frac{2e}{m}.\vec{V} \wedge \vec{B}$$

منظم التسارع يكتب: (1) $a = \frac{2e}{m}.V.B.\sin(90°) = \frac{2e}{m}.V.B$

إحداثيات متجهة التسارع $\vec{a}$ في أساس فريني هما: $\begin{cases} a_T = \frac{dV}{dt} \\ a_N = \frac{V^2}{\rho} \end{cases}$

لدينا: $\vec{V} \perp \vec{a}$ في أساس فريني $M(\vec{u}, \vec{n})$ متجهة السرعة تكتب: $\vec{V} = V.\vec{u}$ ومنه فإن $\vec{u} \perp \vec{a}$

أي أن: $a_T = \frac{dV}{dt} = 0$ إذن: $V = V_0 = cte$ السرعة ثابتة ← الحركة منتظمة

تسارع الدقيقة منظمي أي: $a = a_N = \frac{V^2}{\rho}$ باستعمال العلاقة (1)

$$\frac{{V_0}^2}{\rho} = \frac{2e}{m}.V_0.B \Longrightarrow \rho = \frac{V_0.m}{2e.B} = cte$$

$\rho = cte$ الشعاع ثابت ← المسار دائري

نستنتج ان حركة الدقيقة دائرية منتظمة.

**2-2**- تعبير المسافة **OM**:

لدينا: $OM = 2R = \frac{2V_0.m(\alpha)}{2e.B} = \frac{V_0.m(\alpha)}{e.B}$

ت.ع:

$$OM = \frac{1{,}5.10^7 \times 6{,}6447.10^{-27}}{1.6.10^{-19} \times 1{,}5} = 0{,}415\ m$$

$$OM = 41{,}5\ cm$$



Moutamadris.ma

## التمرين 2: الكهرباء

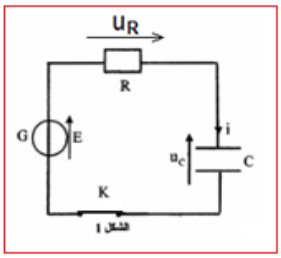


### I-استجابة ثنائي القطب RC لرتبة توتر

**1-إثبات المعادلة التفاضلية التي يحققها التوتر $u_C$:**

حسب قانون إضافية التوترات: $E = u_R + u_C$

حسب قانون اوم: $u_R = R.i$ مع: $i = \frac{dq}{dt} = \frac{d(C.u_C)}{dt} = C.\frac{du_C}{dt}$

$$RC.\frac{du_C}{dt} + u_C = E$$

**2-**

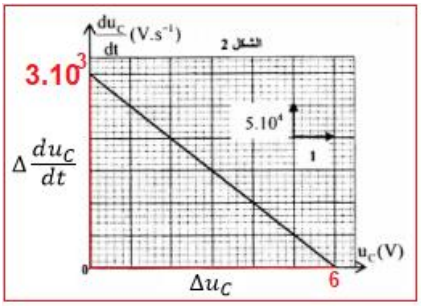

**تحديد E:**

يمثل منحنى الشكل 2 تغيرات $\frac{du_C}{dt}$ بدلالة $u_C$ .

المعادلة التفاضلية تكتب:

$$\frac{du_C}{dt} = -\frac{1}{R.C}.u_C + \frac{E}{R.C} \quad (2)$$

المنحنى عبارة عن دالة تآلفية معادلتها تكتب: $\frac{du_C}{dt} = au_C + b$

المعامل الموجه للمنحنى: $a = -\frac{1}{R.C}$

$$a = \frac{\Delta\frac{du_C}{dt}}{\Delta u_C} = \frac{6 \times 5.10^4 - 0}{0 - 6} = -5.10^4 s^{-1}$$

$$a = -\frac{1}{R.C} \Rightarrow R.C = -\frac{1}{a} = -\frac{1}{(-5.10^4)} = 2.10^{-5}s$$

الأرتوب عند الأصل: $b = \frac{E}{R.C}$

عند $u_C = 0$ لدينا مبيانيا : $\frac{du_C}{dt}(0) = 6 \times 5.10^4 = 3.10^3\ V.s^{-1}$

المعادلة (2)تكتب: $\frac{du_C}{dt}(0) = b = \frac{E}{R.C}$ أي: $E = R.C.b$

$$E = 2.10^{-5}s \times 3.10^5\ V.s^{-1} = 6\ V$$

التحقق من قيمة C:

لدينا: $R.C = 2.10^{-5}s$ أي: $C = \frac{2.10^{-5}}{2.10^3} = 10.10^{-9}\ F$

$$C = 10\ nF$$

**3-تحديد قيمة ρ المردود الطاقي لعملية الشحن:**

لدينا: $\rho = \frac{E_e}{E_g}$

مع: $E_e = \frac{1}{2}C.u_C^2$ في النظام الدائم : $u_C = E$ ومنه: $E_e = \frac{1}{2}C.E^2$

و $E_g = C.E^2$

$$\rho = \frac{\frac{1}{2}C.E^2}{C.E^2} = 0,5$$

$$\rho = 50\ \%$$



Moutamadris.ma

## II- استجابة ثنائي القطب RL لرتبة توتر:

### 1-1-

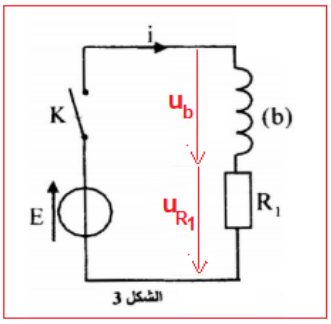

إثبات المعادلة التفاضلية التي تحققها $i(t)$:

الشكل 3

حسب قانون إضافية التوترات: $E = u_b + u_{R_1}$

حسب قانون اوم : $u_b = L.\frac{di}{dt} + r.i$ و $u_{R_1} = R_1.i$

$$E = L.\frac{di}{dt} + r.i + R_1.i \Rightarrow L.\frac{di}{dt} + (R_1 + r).i = E$$

$$\frac{L}{R_1 + r}.\frac{di}{dt} + i = \frac{E}{R_1 + r}$$

### 1-2-تحديد قيمة $R_1$ :

في النظام الدائم المعادلة التفاضلية تكتب: $I_0 = i = \frac{E}{R_1+r}$ ومنه: $R_1 + r = \frac{E}{I_0}$

وبالتالي: $R_1 = \frac{E}{I_0} - r$

مبيانيا نجد: $I_0 = 50\ mA$

$$R_1 = \frac{6}{50.10^{-3}} - 20 = 100\ \Omega$$

التحقق من قيمة L:

حسب تعبير ثابتة الزمن لثنائي القطب RL:

$$\tau = \frac{L}{R_1 + r} \Rightarrow L = \tau(R_1 + r)$$

مبيانيا نجد: $\tau = 2{,}5\ ms$

$$L = 2{,}5.10^{-3} \times (100 + 20) = 0{,}3H$$

### 1-3-حساب التوتر بين مربطي الوشيعة في النظام الدائم:

$u_b = L.\frac{di}{dt} + r.i$ في النظام الدائم يكون: $i = I_0 = cte$ ومنه: $\frac{di}{dt} = 0$ وبالتالي: $u_b = r.I_0$

ت.ع: $u_b = 20 \times 50.10^{-3} = 1V$

### 1-2-قيمة شدة التيار مباشرة بعد فتح قاطع التيار K:

بما ان شدة التيار دالة متصلة، فإن لشدة التيار $i(t)$ نفس القيمة بعد فتح قاطع التيار مباشرة أي:

$$i(0) = I_0 = 50\ mA$$

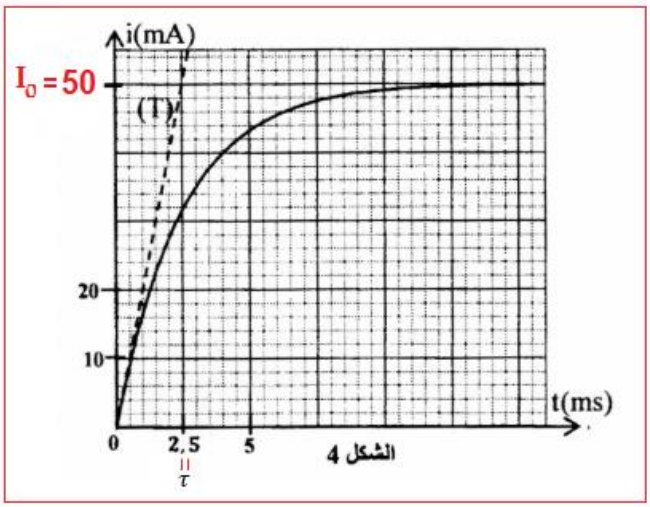

الشكل 4

### 2-2-قيمة $\frac{di(t)}{dt}$ عند اللحظة $t = 0$:

نجدد المعادلة التفاضلية التي تحققها شدة التيار:

حسب قانون إضافية التوترات: $u_b + u_{R_1} + u_{R_1} + u_D = 0$

$$L.\frac{di}{dt} + r.i + R_1.i + R_2.i + 0 = 0$$

$$L.\frac{di}{dt} + (r + R_1 + R_2)i = 0 \Rightarrow \frac{L}{R_1 + R_2 + r}.\frac{di(t)}{dt} + i(t) = 0$$

$$\frac{di(t)}{dt} = -\frac{R_1 + R_2 + r}{L}.i(t)$$

عند $t = 0$ لدينا: $i(0) = I_0 = 50\ mA$ ومنه:


Moutamadris.ma

$$\frac{di(0)}{dt} = -\frac{R_1 + R_2 + r}{L}.i(0) = -\frac{100 + 2.10^3 + 20}{0,3} \times 50.10^{-3} = -353,3\ A.s^{-1}$$

قيمة التوتر بين مربطي الوشيعة عند فتح الدارة (أي عند $t = 0$):

$$u_b + u_{R_1} + u_{R_1} + u_D = 0 \Rightarrow u_b = -(u_{R_1} + u_{R_1} + u_D)$$

$$u_b(t) = -(R_1 + R_2).i(t)$$

عند $t = 0$:

$$u_b(0) = -(R_1 + R_2).i(0)$$

$$u_b(0) = -(100 + 2.10^3) \times 50.10^{-3} = -105\ V$$

## III- المتذبذب RLC في النظام القسري

### 1-قيمة التردد عند الرنين:

عند الرنين تكون الممانعة دنوية.

مبيانيا نجد: $N = N_0 = 0,5\ kHz$ أي: $N_0 = 500\ Hz$

### 2-حساب $C_1$ سعة المكثف:

عند الرنين نكتب: $L\omega = \frac{1}{C_1.\omega}$ أي: ومنه: $C_1 = \frac{1}{L.\omega^2} = \frac{1}{4\pi^2 N_0{}^2.L}$

ت.ع:

$$C_1 = \frac{1}{4\times10\times500^2\times0,3} = 3,33.10^{-7}F$$

$$C_1 \approx 0,33\ \mu F$$

### 3-

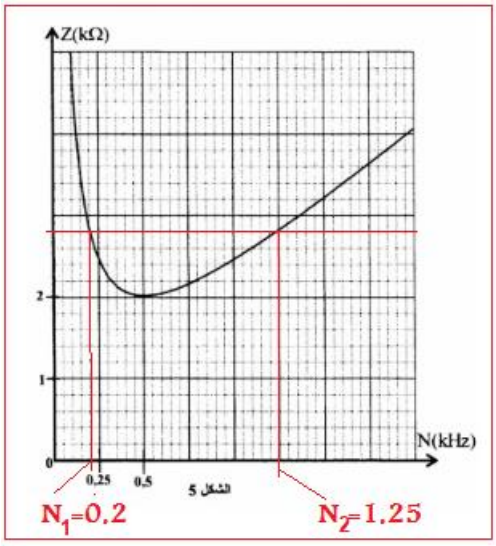

استنتاج عرض المنطقة الممررة $\Delta N$ :

لدينا: $U = Z.I$ (1)

عند الرنين يكون: $U = (R_3 + r).I_0$ مع: $I = \frac{I_0}{\sqrt{2}}$ أي: $I_0 = I\sqrt{2}$

$$U = (R_3 + r).I\sqrt{2} \quad (2)$$

بمقارنة العلاقتين (1) و (2) نكتب: $Z = (R_3 + r)\sqrt{2}$

ت.ع: $Z = (1980 + 20) \times \sqrt{2} = 2828,43\ \Omega$

$$Z \approx 2,8k\Omega$$

باستعمال مبيان الشكل 5 (أنظر الشكل جانبه) نجد عند $Z = 2,8\ k\Omega$ قيمتين للتردد هما:

$$N_2 = 1,25\ Hz \text{ و } N_1 = 0,2\ kHz$$

وبالتالي : $\Delta N = N_2 - N_1 = 1,25 - 0,2 = 1,05\ kHz$

## التمرين 3: الميكانيك

### الجزء I: دراسة حركة جسم صلب في الهواء وفي سائل

### 1-دراسة حركة مركز القصور G في الهواء

#### 1-1-إثبات المعادلة التفاضلية التي تحققها السرعة $V_z$ لمركز القصور G:

المجموعة المدروسة: {الجسم الصلب (S)}

السباح في سقوط حر فهو يخضع لقوة واحدة، وزنه



Moutamadris.ma

جرد القوى: $\vec{P}$ وزن السباح

تطبيق القانون الثاني لنيوتن: $\vec{P} = m.\vec{a}_G$ أي: $m.\vec{g} = m.\vec{a}_G$

$$\vec{a}_G = \vec{g}$$

الإسقاط على المحور Oz: $a_z = g \Longrightarrow \frac{dV_z}{dt} = g$

**1-2-تحديد $t_e$ مدة السقوط:**

حركة G مستقيمية متغيرة بانتظام :

معادلة السرعة: $V_z = g.t + V_0$ مع: $V_0 = 0$ (السباح سقط بدون سرعة بدئية)

المعادلة الزمنية: $z = \frac{1}{2}g.t^2 + z_0$ مع: $z_0 = 0$ (أنسوب G منطبق مع أصل المعلم عند $t_0 = 0$)

نحصل على: $z = \frac{1}{2}g.t^2$ عندما يصل G إلى سطح الماء نكتب: $h = \frac{1}{2}g.t_e{}^2$ ومنه: $t_e{}^2 = \frac{2h}{g}$

$$t_e = \sqrt{\frac{2h}{g}}$$

ت.ع:

$$t_e = \sqrt{\frac{2 \times 10}{10}} = 1{,}4\ s$$

**استنتاج سرعة وصول G إلى سطح الماء:**

لدينا تعبير السرعة هو: $V_z = g.t$ عند سطح الماء يصبح تعبير السرعة: $V_e = g.t_e$

$$V_e = 10 \times 1{,}4 = 14\ m.s^{-1}$$

## 2-دراسة الحركة الرأسية لمركز القصور G في الماء

**2-1-إثبات المعادلة التفاضلية التي تحققها السرعة $V_z$ ل G:**

يخضع السباح بالإضافة للقوى التالية:

$\vec{P}$: وزنه

$\vec{f}$ : قوة الاحتكاك المائع

$\vec{F}$: دافعة أرخميدس

تطبيق القانون الثاني لنيوتن: $\vec{P} + \vec{f} + \vec{F} = m.\vec{a}_G$

$$m.\vec{g} - \lambda.\vec{V} - \frac{m}{d}.\vec{g} = m.\vec{a}_G$$

الاسقاط على المحور Oz:

$$m.g - \lambda.V - \frac{m}{d}.g = m.a_z$$

$$m\frac{dV_z}{dt} + \lambda.V_z = m.g\left(1 - \frac{1}{d}\right) \Longrightarrow \frac{dV_z}{dt} + \frac{\lambda}{m}.V_z = g\left(1 - \frac{1}{d}\right)$$

نضع: $\frac{m}{\lambda} = \tau$ أي: $\frac{\lambda}{m} = \frac{1}{\tau}$

$$\frac{dV_z}{dt} + \frac{1}{\tau}.V_z = g\left(1 - \frac{1}{d}\right) \quad (3)$$



Moutamadris.ma

**2-2**-استنتاج تعبير السرعة الحدية $V_{lz}$ بدلالة $\tau$ و $g$ و $d$:

عند ما تصل سرعة G إلى القيمة الحدية نكتب: $V_z = V_{l\,z} = cte$ و بالتالي: $\frac{dV_z}{dt} = 0$

المعادلة التفاضلية تكتب: $\frac{1}{\tau}.V_{l\,z} = g\left(1-\frac{1}{d}\right)$

$$V_{l\,z} = g.\tau\left(1-\frac{1}{d}\right) \Longrightarrow V_{l\,z} = \frac{m.g}{\lambda}\left(1-\frac{1}{d}\right)$$

ت.ع:

$$V_{l\,z} = \frac{80\times 10}{250}\left(1-\frac{1}{0,9}\right) = -0,35\ m.s^{-1}$$

**2-3**-تعبير **A** بدلالة $V_{l\,z}$ و تعبير **B** بدلالة $V_{l\,z}$ و $V_e$:

حل المعادلة التفاضلية يكتب: $V_Z(t) = A + Be^{-\frac{t}{\tau}}$

$$\frac{dV_z}{dt} = -\frac{1}{\tau}.Be^{-\frac{t}{\tau}}$$

نعوض في المعادلة التفاضلية (3):

$$-\frac{1}{\tau}.Be^{-\frac{t}{\tau}} + \frac{1}{\tau}.\left(A+Be^{-\frac{t}{\tau}}\right) = g\left(1-\frac{1}{d}\right) \Longrightarrow \frac{1}{\tau}.Be^{-\frac{t}{\tau}}(-1+1) + \frac{A}{\tau} - g\left(1-\frac{1}{d}\right) = 0$$

$$\frac{A}{\tau} - g\left(1-\frac{1}{d}\right) = 0 \Longrightarrow A = V_{l\,z} = \tau.g\left(1-\frac{1}{d}\right) \Longrightarrow A = V_{l\,z}$$

عند اللحظة $t = 0$ لدينا: $V_Z(0) = V_e$ نعوض في حل المعادلة التفاضلية:

$$V_Z(0) = A + Be^0 \Longrightarrow V_e = V_{l\,z} + B \Longrightarrow B = V_e - V_{l\,z}$$

**2-4**-اللحظة $t_r$ التي يتغير عندها منحى حركة السباح:

عند $t = t_r$ تنعدم سرعة السباح نكتب: $V_Z(t_r) = 0 \Longrightarrow A + Be^{-\frac{t_r}{\tau}} = 0$

$$e^{-\frac{t_r}{\tau}} = -\frac{A}{B} \Longrightarrow -\frac{t_r}{\tau} = \ln\left(-\frac{A}{B}\right) \Longrightarrow t_r = \tau.\ln\left(-\frac{B}{A}\right) \Longrightarrow t_r = \tau.\ln\left(\frac{V_{l\,z}-V_e}{V_{l\,z}}\right)$$

$$t_r = \frac{m}{\lambda}.\ln\left(\frac{V_{l\,z}-V_e}{V_{l\,z}}\right)$$

ت.ع: $t_r = \frac{80}{250}\times\ln\left(\frac{-0,35-14}{-0,35}\right) \approx 1,18\ s$

## الجزء **II**: دراسة حركة نواس مرن

**1**-التعبير عن طول النابض عند التوازن بدلالة $l_0$ و $m$ و $K$ و $\alpha$ و $g$:

المجموعة المدروسة: { الجسم الصلب (S) }

جرد القوى: $\vec{P}$: وزن الجسم

$\vec{T}$: توتر النابض $\vec{R}$: تأثير الساق

تطبيق القانون الأول لنيوتن (الجسم (S) في توازن) : $\vec{P}+\vec{R}+\vec{T} = \vec{0}$

الاسقاط على المحور Ox:

$$P_x + R_x + T_x = 0$$

$$P.\cos\alpha + 0 - K.\Delta l = 0$$

$$K(l_e - l_0) = m.g.\cos\alpha \Longrightarrow l_e = \frac{m.g.\cos\alpha}{K} + l_0$$



Moutamadris.ma

**2-1**

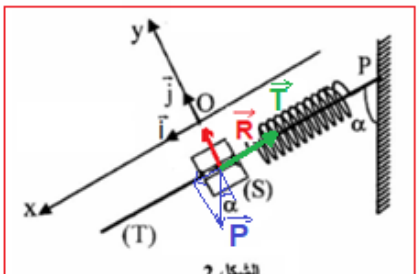

-المعادلة التفاضلية:

تطبيق القانون الثاني لنيوتن:

$$\vec{P}+\vec{R}+\vec{T}=m.\vec{a}_G$$

الشكل 2

الاسقاط على المحور Ox:

$$P_x+R_x+T_x=m.a_x$$

$$P.\cos\alpha+0-K(\Delta l+x)=m.\frac{d^2x}{dt^2}$$

$$\underbrace{+m.g.\cos\alpha-K\Delta l}_{=0}-Kx=m.\frac{d^2x}{dt^2}$$

$$m.\frac{d^2x}{dt^2}+Kx=0\Longrightarrow\frac{d^2x}{dt^2}+\frac{m}{K}.x=0$$

**2-2**-التعبير العددي ل $\mathbf{x(t)}$:

حل المعادلة التفاضلية يكتب: $x(t)=X_m\cos(\frac{2\pi}{T_0}.t+\varphi)$

-تحديد الوسع $X_m$:

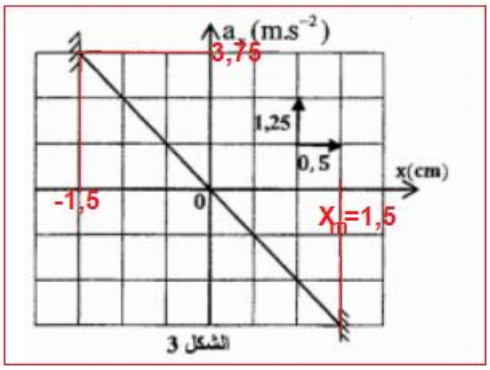

حسب الشكل 3 (أنظر الشكل جانبه) وسع الحركة $X_m$ هو : $X_m=1,5\ cm$

الشكل 3

معادلة المنحنى $a_x$ بدلالة x هي: $a_x=\beta.x$

$$\beta=\frac{\Delta a_x}{\Delta x}=\frac{3\times1,25-0}{-3\times0,5\times10^{-2}-0}=-2,5.10^2\ rad.s^{-2}$$

المعادلة التفاضلية تكتب: $a_x=-\left(\frac{2\pi}{T_0}\right)^2.x$

أي: $\left(\frac{2\pi}{T_0}\right)^2=2,5.10^2\ rad.s^{-2}$

$$\frac{2\pi}{T_0}=\sqrt{2,5.10^2}=15,81\ rad.s^{-2}$$

-تحديد الدور الخاص $T_0$: $T_0=\frac{2\pi}{\sqrt{250}}=0,397\approx0,4\ s$

-تحديد الطور عند $t=0$:

عند $t=0$ لدينا $x(0)=X_m$ ومنه: $X_m\cos\varphi=X_m$ وبالتالي: $\cos\varphi=1$ أي: $\varphi=0$

-استنتاج التعبير العددي ل $\mathbf{x(t)}$ هو:

$$x(t)=1,5.10^{-2}\cos\left(\frac{2\pi}{0,4}t\right)\Longrightarrow x(t)=1,5.10^{-2}\cos(5\pi t)$$

**3-1**-تعبير طاقة الوضع للمتذبذب بدلالة **x** و **K**:

تساوي طاقة الوضع مجموع طاقة الوضع الثقالية وطاقة الوضع المرنة: $E_p=E_{pp}+E_{pe}$

$E_{pp}=mgz+cte$ بما ان $E_{pp}(0)=0$ فإن $cte=0$ إذن: $E_{pp}=mgz$

مع $z=-x.\cos\alpha$ أي: $E_{pp}=-m.g.x.\cos\alpha$

$E_{pe}=\frac{1}{2}K.(x+\Delta l)^2+cte$ بما أن: $E_{pe}(x=0)=0$ أي: $cte=-\frac{1}{2}K.\Delta l^2$

إذن: $E_{pe}=\frac{1}{2}K.(x+\Delta l)^2-\frac{1}{2}K.\Delta l^2$ نحصل على: $E_{pe}=\frac{1}{2}K.x^2+Kx.\Delta l$


Moutamadris.ma

نستنتج:

$$E_p = -m.g.x.\cos\alpha + \frac{1}{2}K.x^2 + Kx.\Delta l$$

عند التوازن لدينا: $K\Delta l = m.g.\cos\alpha$ نعوض في تعبير $E_p$ :

$$E_p = -Kx.\Delta l + \frac{1}{2}K.x^2 + Kx.\Delta l \Longrightarrow E_p = \frac{1}{2}K.x^2$$

**3-2**-صلابة النابض**K**:

بما ان الاحتكاكات مهملة، فإن الطاقة الميكانيكية تنحفظ نكتب: $E_m = E_p + E_c$

$$E_m = E_{c\,max} = E_{p\,max}$$

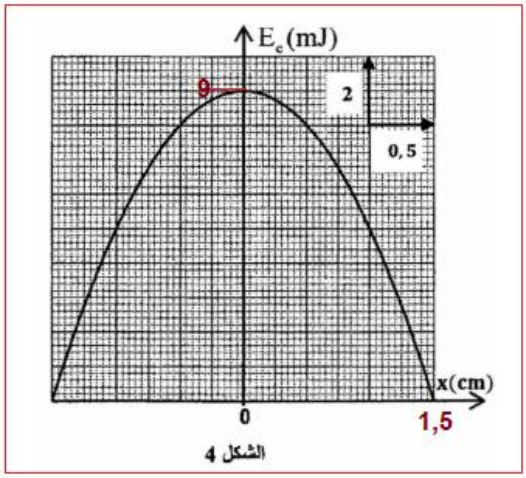

الشكل 4

$$E_{p\,max} = \frac{1}{2}K.x_m{}^2 \Longrightarrow K = \frac{2E_{p\,max}}{x_m{}^2}$$

مبيانيا نجد: $E_{c\,max} = 9\ mJ$ و $x_m = 1{,}5.10^{-2}\ m$

$$K = \frac{2 \times 9.10^{-3}}{(1{,}5.10^{-2})^2} = 80\ N.m^{-1}$$

-استنتاج الكتلة **m**:

تعلم ان: $T_0 = 2\pi\sqrt{\frac{m}{K}}$ أي: $T_0^2 = 4\pi^2.\frac{m}{K}$

وبالتالي: $m = \frac{T_0^2.K}{4\pi^2}$

ت.ع: $m = \frac{0{,}4^2 \times 80}{4 \times 10} = 0{,}32\ kg$

$$m = 320\ g$$


Moutamadris.ma